Prénom :

Géométrie

La symétrie

CE1

Compétences	Non atteints	Partiellement atteints	Atteints	Dépassés
Reconnaître si une figure est symétrique				
Reconnaître si deux dessins sont symétriques				
Tracer l'axe de symétrie d'une figure				
Tracer la symétrie d'un dessin à l'aide d'un quadrillage				

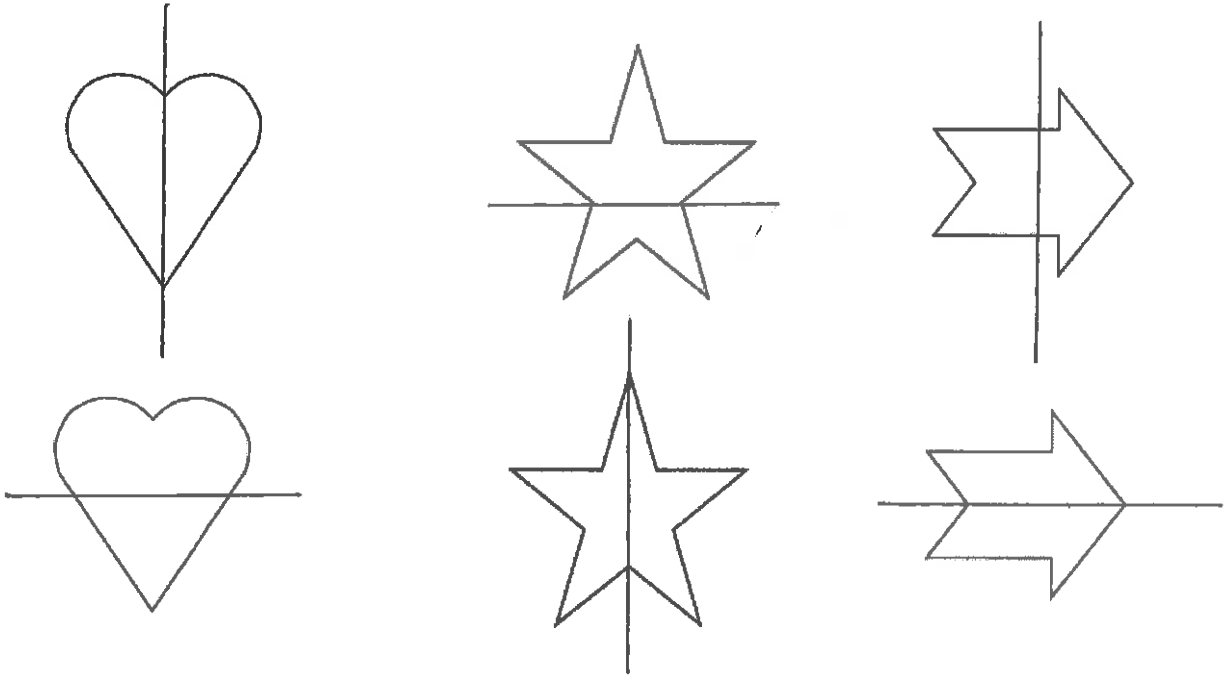

1/ Colorie la figure si le trait est un axe de symétrie :

2/ Entoure les dessins s'ils sont symétriques :

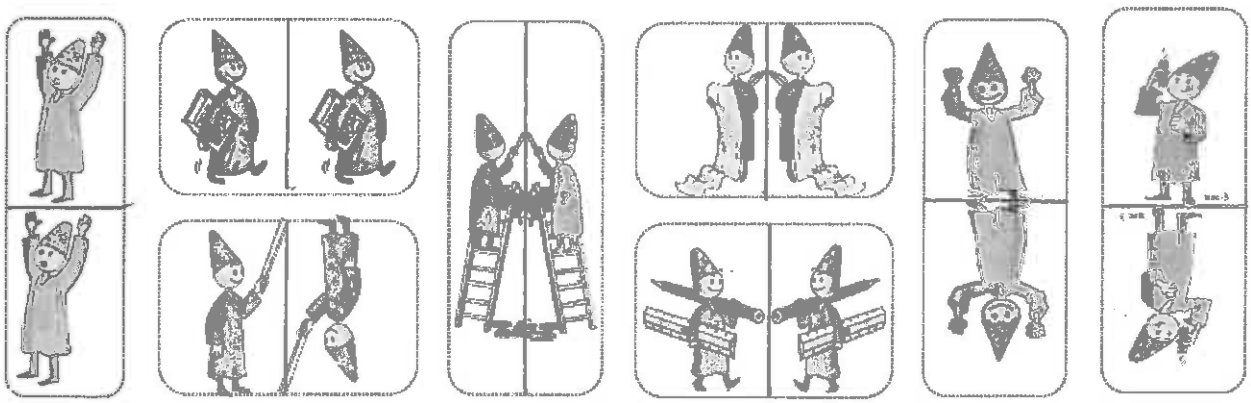

3/ Trace un axe de symétrie pour chacun des dessins suivants :

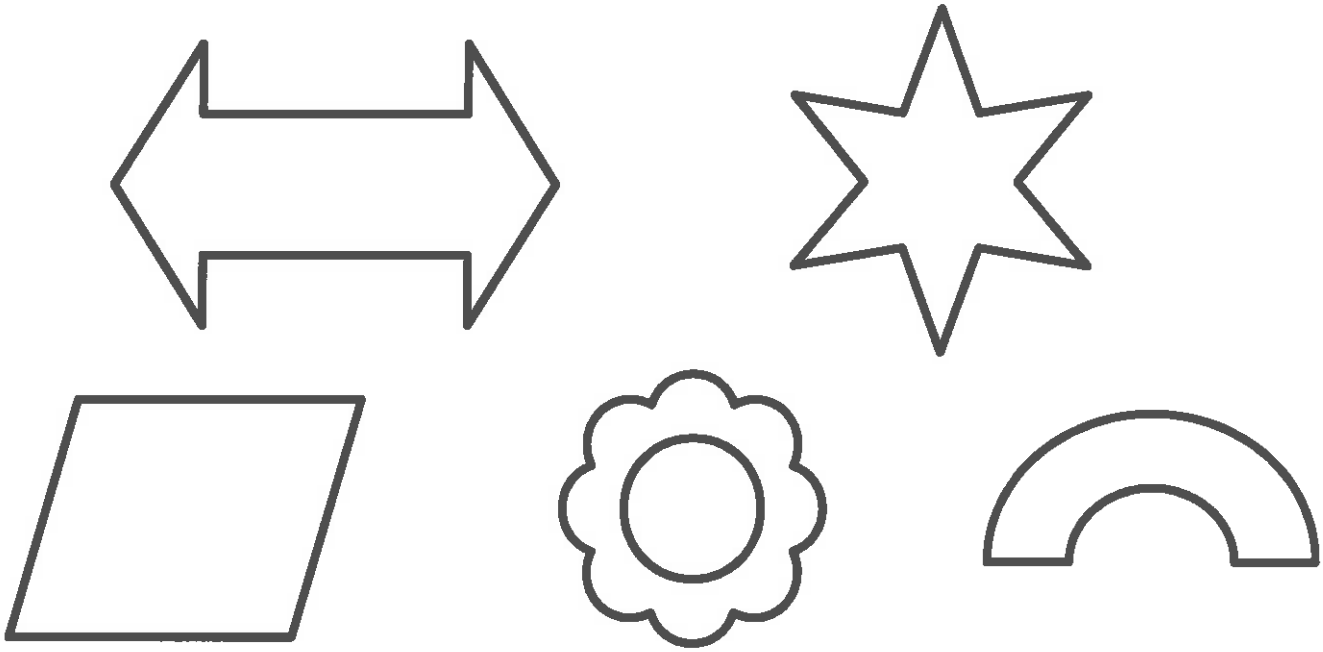

4/ Complète ces figures par symétrie :

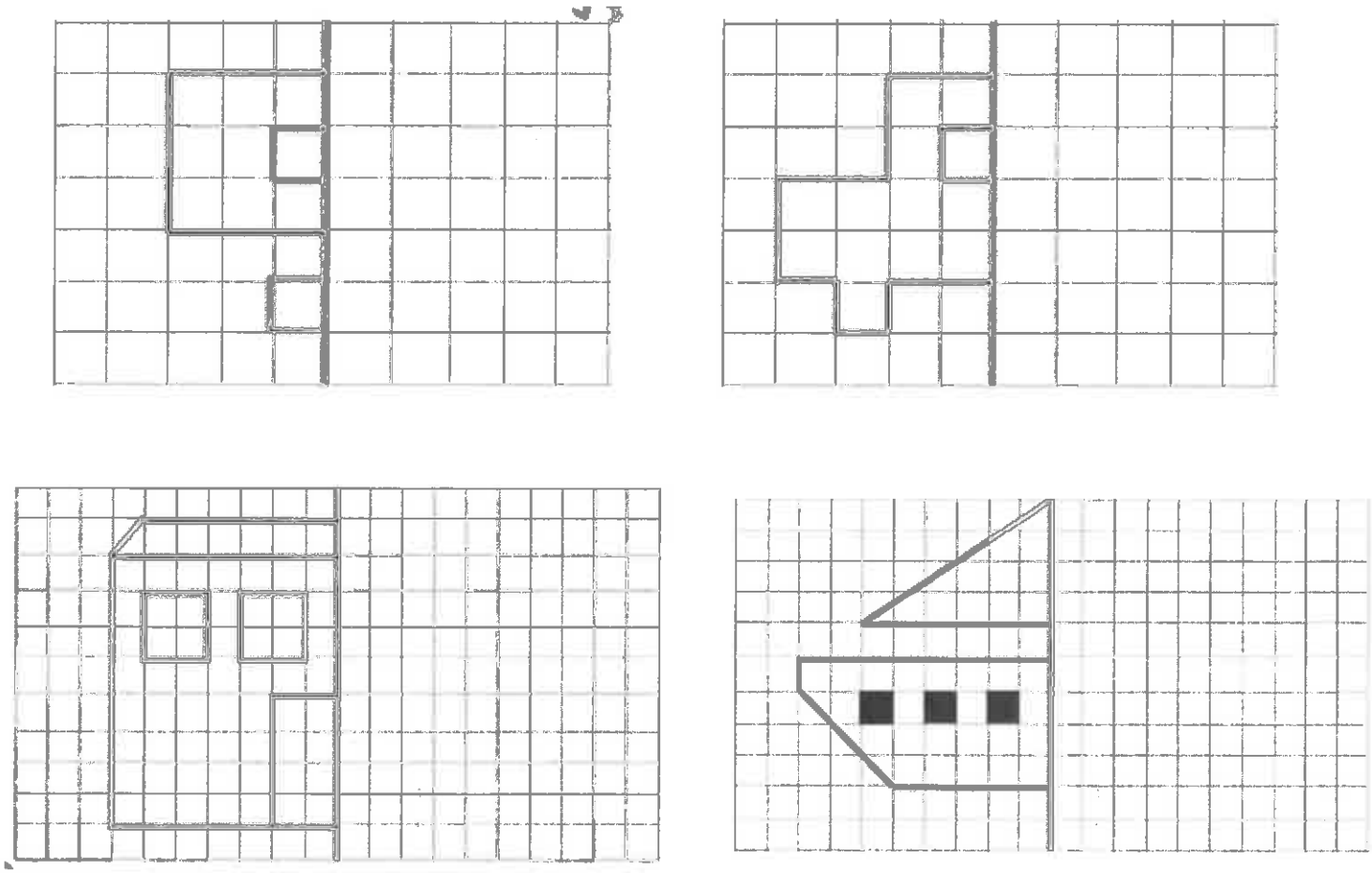