Prénom :…… Date :……

Mesures
CE1

Calculer avec les centimes d'euros

1 *Calcule les sommes qui sont représentées.*

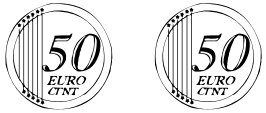	
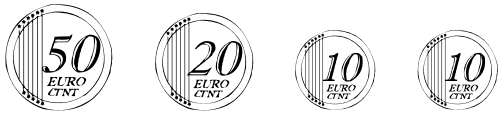	
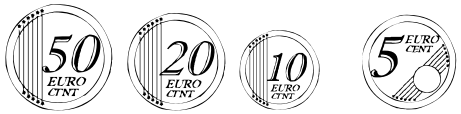	
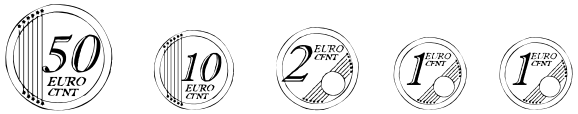	
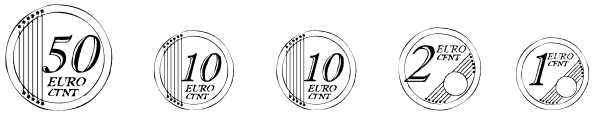	
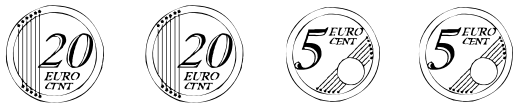	
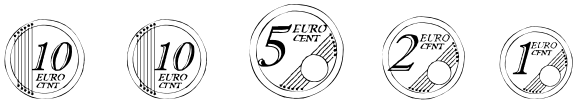	

2 *Dessine les sommes indiquées avec le moins de pièces possibles*

	36 c
	48 c
	59 c
	67 c
	96 c
	83 c
	17 c