Le milieu d'un segment

Date :

1

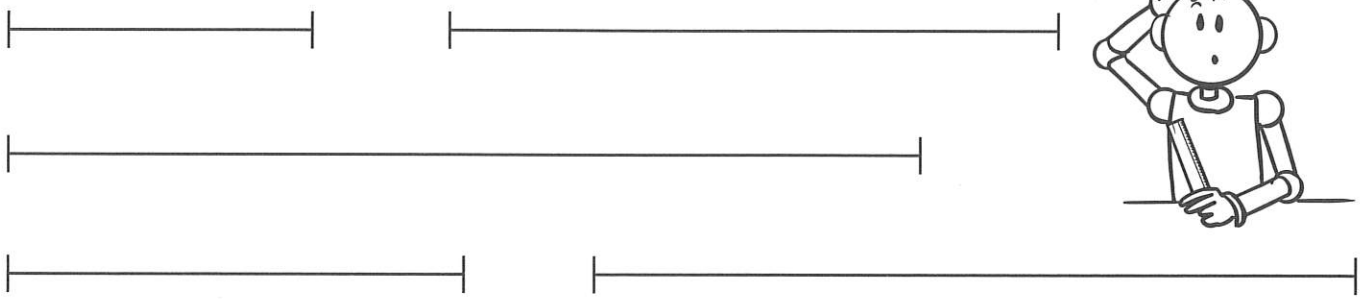

Mesure chaque segment puis marque son milieu à l'aide de ta règle graduée.

Souviens-toi : pour trouver le milieu d'un segment, je mesure le segment et je calcule la moitié de cette longueur.

2

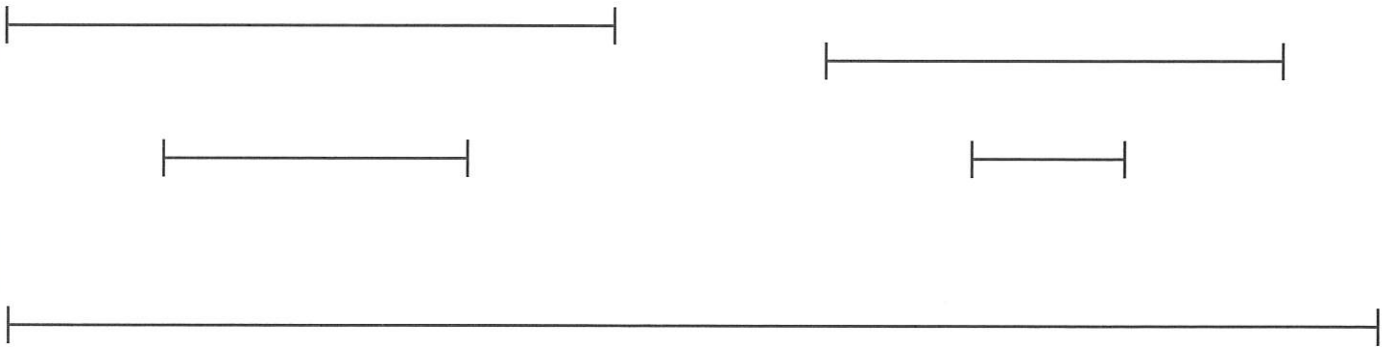

Trouve et marque le milieu de chaque segment en utilisant la méthode de ton choix.

3

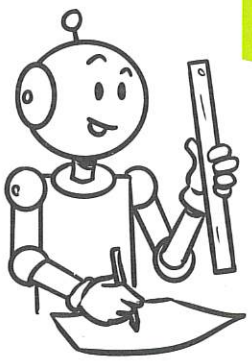

Le défi de Tirobot !

– Trace un segment [AB] de 10 cm.
– Marque le point I, milieu de [AB].