DOMAINE. CONSTRUIRE LES PREMEIRS OUTILS POUR STRUCTURER SA PENSÉE

OBJECTIF. DÉNOMBRER DES QUANTITÉS ET ÉCRIRE LES CHIFFRES DE 1 À 5.

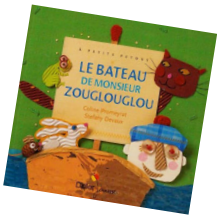

Consigne. Compte le nombre de bateaux et écris-le dans la case correspondante.

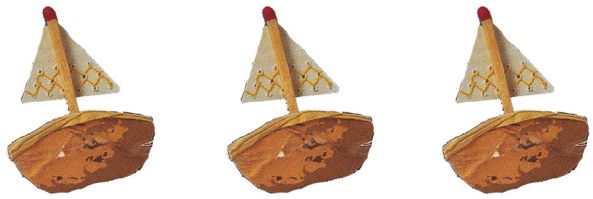	
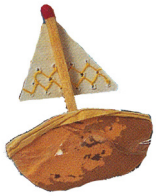	
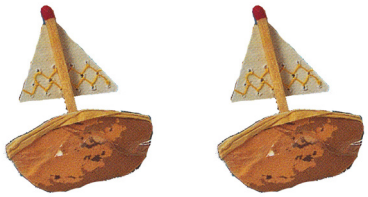	
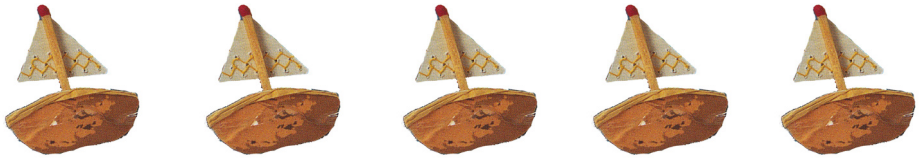	
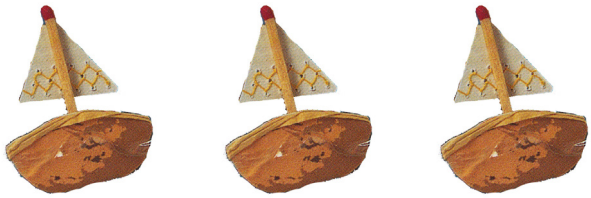	
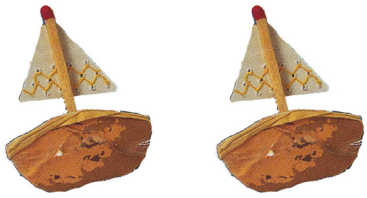	
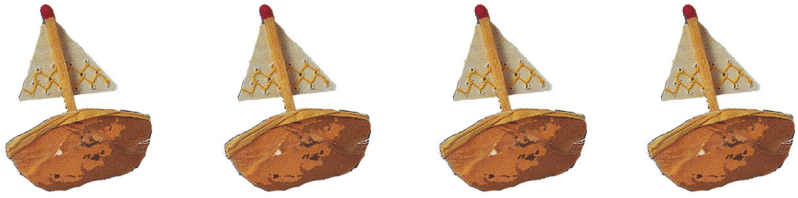	

DOMAINE. CONSTRUIRE LES PREMEIRS OUTILS POUR STRUCTURER SA PENSÉE

OBJECTIF. DÉNOMBRER DES QUANTITÉS ET ÉCRIRE LES CHIFFRES DE 5 À 8.

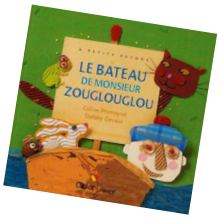

Consigne. Compte le nombre de bateaux et écris-le dans la case correspondante.

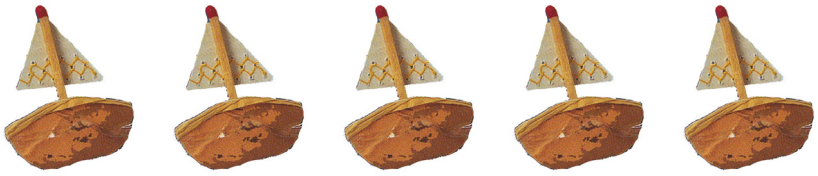	
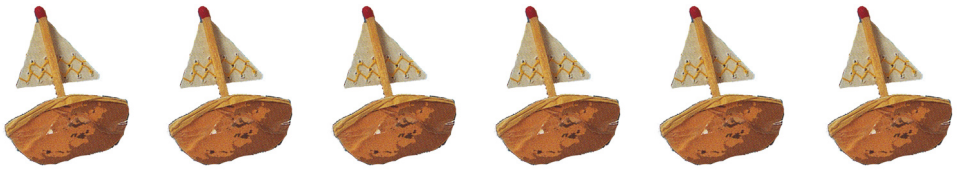	
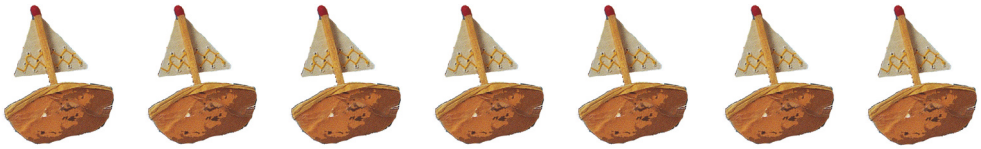	
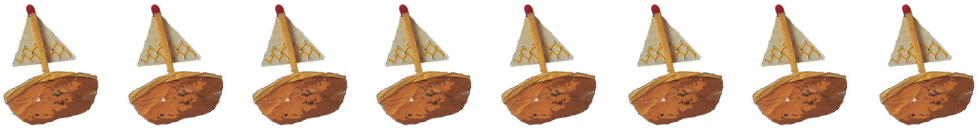	
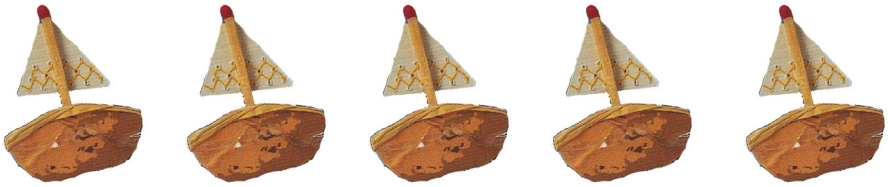	
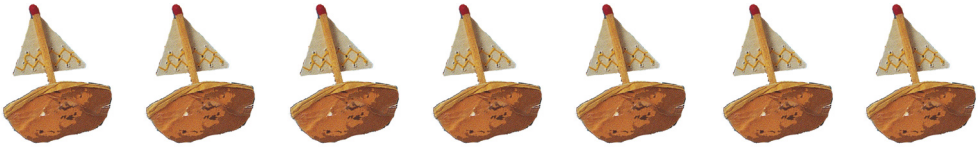	

DOMAINE. CONSTRUIRE LES PREMEIRS OUTILS POUR STRUCTURER SA PENSÉE

OBJECTIF. DÉNOMBRER DES QUANTITÉS ET ÉCRIRE LES CHIFFRES DE 9 À 13.

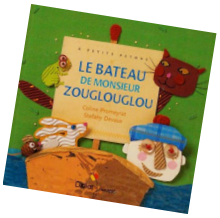

Consigne. Compte le nombre de bateaux et écris-le dans la case correspondante.

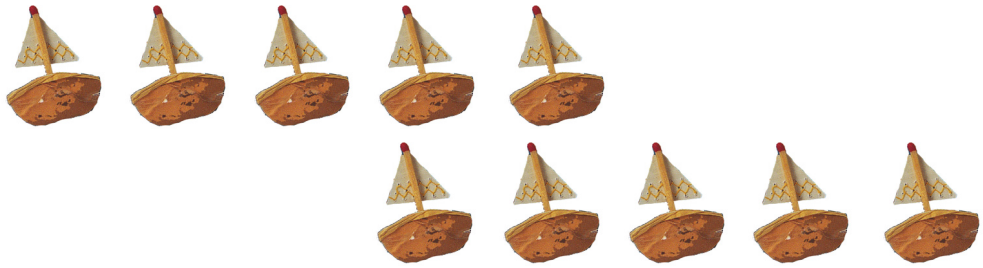	
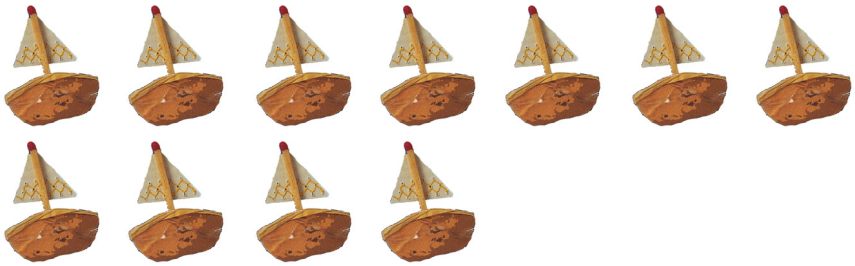	
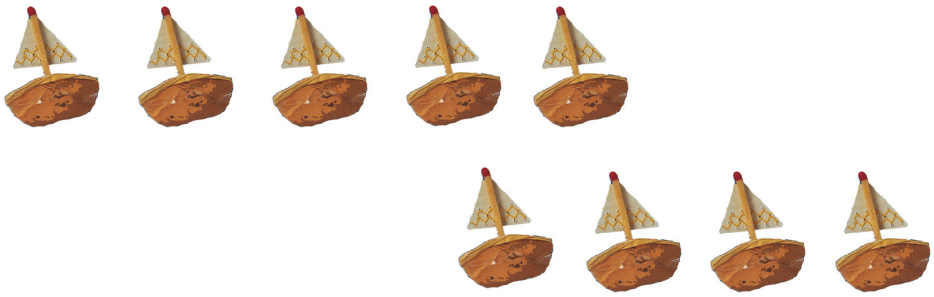	
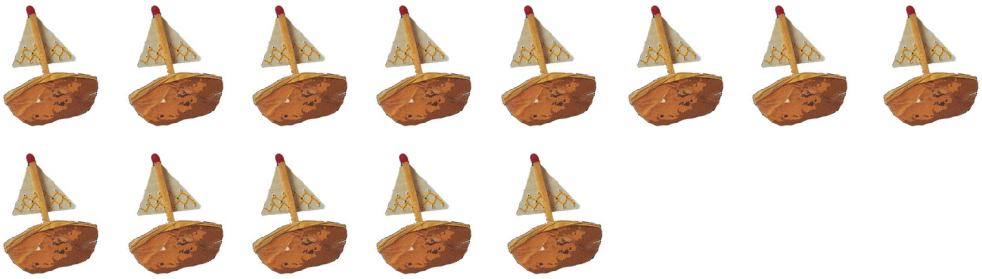	
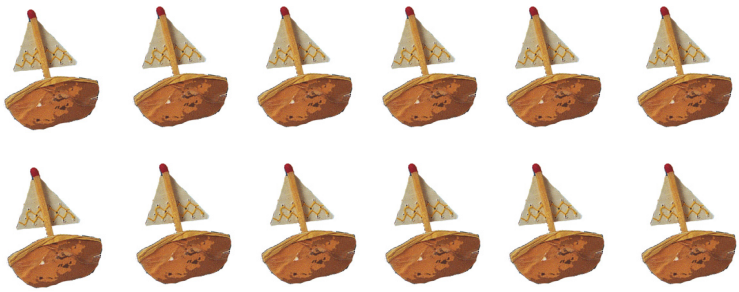	